ilkokul evim

4. SINIF

TÜRKİYE GENELİ DENEME SINAVI

KDS-4

DERS ADI	SORU SAYISI	TOPLAM SORU SAYISI	SINAV SÜRESİ
TÜRKÇE	10	45	80 DAKİKA
MATEMATİK	10		
FEN BİLİMLERİ	10		
SOSYAL BİLGİLER	10		
İNGİLİZCE	5		

TÜRKÇE TESTİ

(Bu testte; 10 Türkçe, 10 Matematik, 10 Fen Bilimleri, 10 Sosyal Bilgiler , 5 İngilizce sorusu vardır. Süre 80 dakikadır.)

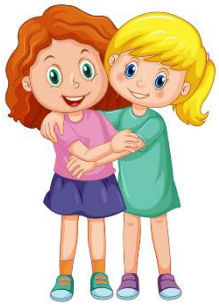

Arkadaşım için en iyi şey onun arkadaşı olmayı sürdürmektir. Ona verebileceğim bir zenginliğim yok. Onu sevmenin bana mutluluk verdiğini bilirse zaten başka bir şey istemez. Arkadaşlık, bu yüzden kutsal değil mi?

1. **Bu parçadan, aşağıdakilerden hangisi çıkarılamaz?**

A) Arkadaşlığın devam etmesi önemlidir.
B) Arkadaşlıkta önemli olan sevgidir.
C) Arkadaşlığı kutsal yapan karşılıklı sevgidir.
D) İnsan, arkadaşı olmadan da yaşayabilir.

"Tekir'de villayım, Erdek'te yazlık,
Isparta'da gülüm, Eber'de sazlık,
Maçka'da yaylayım, Urfa'da düzlük
Düzüne, beline kurban olayım."

2. **Yukarıdaki dörtlükte, aşağıdaki duygulardan hangisi ağır basmaktadır?**

A) Özlem B) Vatan sevgisi C) Kızgınlık D) Üzüntü

3. "Kıvırmak" **sözcüğü, aşağıdaki cümlelerin hangisinde** "öğrenmek, anlamak, halletmek" **anlamında kullanılmıştır?**

A) Okuduğu yeri unutmamak için sayfanın kenarını kıvırdı.
B) Yeni bir tarz yaratmak istiyorsan saçlarını kıvırman gerekir.
C) Aldığım hediyeyi beğenmeyip burun kıvırdı.
D) Bu işi de kıvırmayı başardın en sonunda.

4. Aşağıdaki çiçeklerin hangisinin yapraklarındaki sözcükler, anlam ilişkisi yönünden farklıdır?

A) 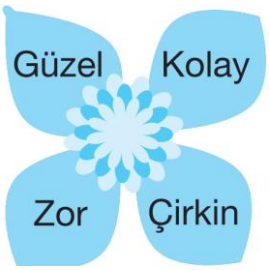

B) 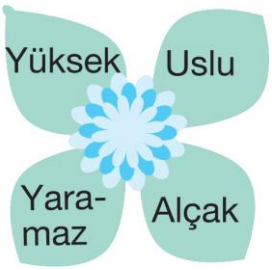

C) 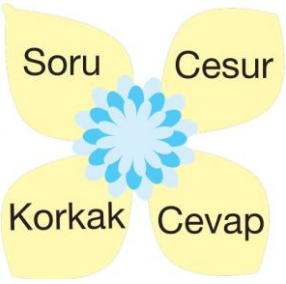

D) 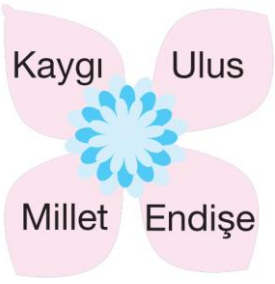

Bu ürünümüz, diğerlerine..... daha kullanışlı olup ürünümüzün ilk kullanımda sabaha..... şarj edilmesi gerekmektedir. Ürünümüzün çeşitli özelliklerini ilk kullanımda anlayacak... bu ürünü, bir bilgisayar..... kullanmanın keyfine varacaksınız.

5. Yukarıdaki parçada boş bırakılan yerlere aşağıdaki sözcüklerden hangilerinin getirilmesi gerekmektedir?

A) kadar, doğru, sanki, ile
B) göre, doğru, ama, gibi
C) göre, kadar, ve, gibi
D) gibi, kadar, sanki, ile

6. Aşağıdaki cümlelerin hangisinde, yazım yanlışı yapılmıştır?

A) 23 Nisan şenlikleri, bu yıl Bursa'da farklı etkinliklerle gerçekleştirilecek.
B) Eve geldiğimde senin de olmadığını fark ettim.
C) Aslı'nın annesi, bizi güler yüzle karşılamıştı.
D) Babam, ellibeşinci yaş gününü bizlerle kutladı.

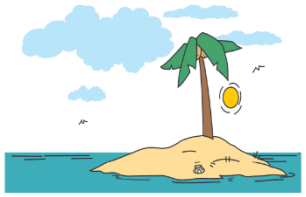

Issız bir adaya giderken yanımızda götüreceğimiz varlıklar, yalnızca eş seslisi olan varlıklar olacaktır.

7. Buna göre, aşağıdakilerden hangisini yanımızda götürmeyiz?

A) 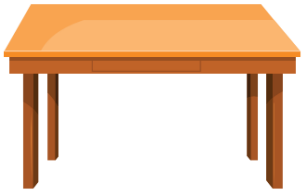

B) 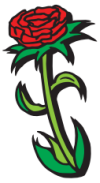

C) 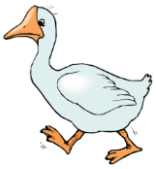

D) 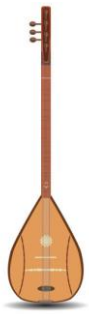

I. istiyorsanız	II. öneririm
III. kitap	IV. gençlere
V. örnek olmak	VI. okumanızı

8. Yukarıda karışık olarak verilmiş sözcüklerle anlamlı ve kurallı bir cümle oluşturmak istersek, doğru sıralama aşağıdakilerden hangisi olmalıdır?

A) III-VI-II-IV-V-I
B) VI-II-IV-V-I-III
C) IV-V-I-III-VI-II
D) V-I-IV-III-VI-II

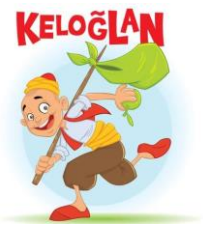

Keloğlan, köyünün yolunu kaybetmiştir. Köyünün yolunu bulabilmesi için ünlü düşmesinin yer aldığı cümlenin olduğu yolu takip etmesi gerekmektedir.

9. Buna göre, Keloğlan hangi yolu takip etmelidir?

A) Maçta omzumdan sakatlandığımı anladım.
B) Sabah kalktığımda kendimi kötü hissediyorum.
C) Ünlü maceracı, kayıp kıtayı aradığını söyledi.
D) Bu kentin sokakları, hep bir hüzün verir bana.

Bir limon ağacı( )her yıl yaprak döker( ) bir çam ağacı( ) iki yılda bir yaprak döker( )

10. Yukarıdaki cümlede ( ) parantezle gösterilen yerlere sırasıyla hangi noktalama işaretleri gelmelidir?

A) (,) (.) (:) (.)
B) (,) (;) (,) (.)
C) (:) (!) (.) (,)
D) (?) (:) (;) (.)

TÜRKÇE TESTİ BİTTİ!
MATEMATİK TESTİNE GEÇİNİZ.

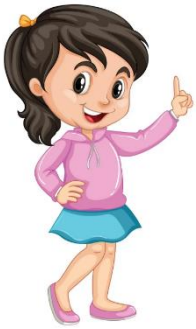

Serra

Benim okul numaram "984 673" sayısındaki yüz binler ve yüzler basamağındaki rakamların sayı değerlerinin toplamına eşittir.

1. Buna göre Serra'nın okul numarası kaçtır?

A) 12 B) 13 C) 14 D) 15

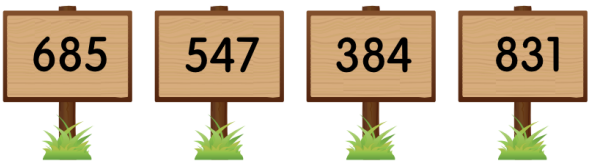

A B C D

Yukarıda bazı illerimizin A, B, C ve D illerine olan uzaklıkları kilometre olarak verilmiştir.

2. A, B, C, D illerinin uzaklıklarını en yakın onluk ve yüzlüğe yuvarlarsak aşağıdakilerden hangisi yanlış olur?

A) 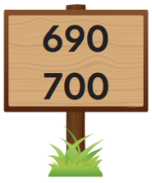

B) 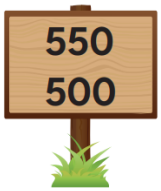

C) 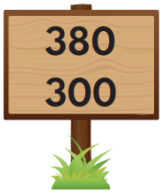

D) 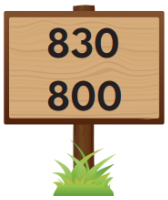

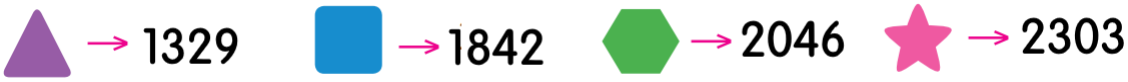

3. Yukarıda sembollerle verilen sayılardan hangileri toplanırsa 3375 sayısı elde edilir?

A) 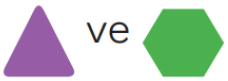

B) 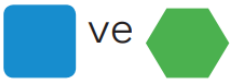

C) 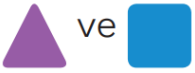

D) 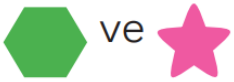

Hatice Hanım maaşının 925 lirasını mutfak masraflarını, 1575 lirası ile kirasını, 1350 lirası ile de faturaları ödüyor.

4. Hatice Hanım'ın maaşı 6775 TL olduğuna göre geriye kalan parası kaç TL'dir?

A) 2750 B) 2925 C) 2975 D) 3025

Bir çiftlikteki hayvan sayısı ile ilgili olarak aşağıdaki bilgiler veriliyor:

- İneklerin sayısı 2 basamaklı en küçük sayının 47 katı kadar,
- Koyunların sayısı yüzler basamağı 7 olan, üç basamaklı en büyük sayı kadar,
- Tavukların sayısı ise koyunların sayısından 2 katından 600 eksiktir.

5. Buna göre çiftlikte toplam kaç hayvan vardır?

A) 2067 B) 2167 C) 2197 D) 2267

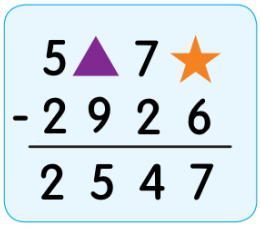

6. Yukarıdaki çıkarma işlemine göre ▲ + ★ işleminin sonucu kaçtır?

A) 7 B) 6 C) 5 D) 4

X	12	16	18
25		A	
11	C		
9		15	B

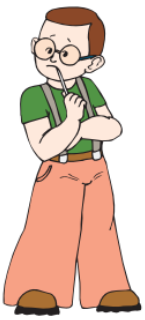
Cemil

Cemil, yandaki kutucukları çarpma işlemi yaparak dolduruluyor.

7. Buna göre, A + B + C kaçtır?

A) 748
B) 724
C) 700
D) 694

Bir kamyona her birinin kütlesi 64 kg olan kolilerden 75 tane yerleştiriliyor. Kamyonun kütlesi 1 248 kg'dır.

8. Bu kamyon içindeki kolilerle birlikte tartılırsa kütlesi kaç kg gelir?

A) 6 048 B) 6 100 C) 6 120 D) 1 632

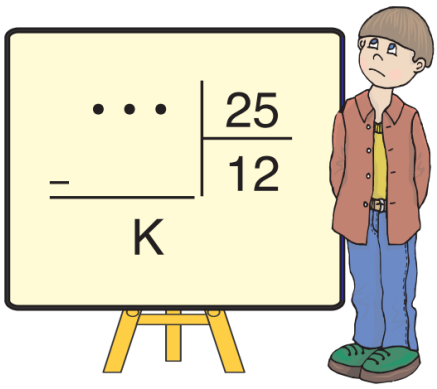

Yandaki kalanlı bölme işleminde bölünenin en büyük değeri Kayra'nın okul numarasıdır.

9. Buna göre, Kayra'nın okul numarası kaçtır?

A) 315 B) 322 C) 324 D) 334

$$\left(\frac{3}{8}+\frac{2}{8}\right)-\left(\frac{7}{8}-\frac{4}{8}\right)=?$$

10. Yukarıdaki tahtada verilen işlemin sonucu, aşağıdakilerden hangisidir?

A) $\frac{5}{8}$ B) $\frac{4}{8}$ C) $\frac{3}{8}$ D) $\frac{2}{8}$

MATEMATİK TESTİ BİTTİ!
FEN BİLİMLERİ TESTİNE GEÇİNİZ.

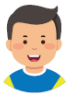
Çok eskilerden kalma taşlaşmış kalıntılara ..... denir.

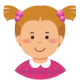
Dünya'nın Güneş etrafında yapmış olduğu harekete ..... denir.

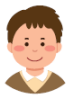
Dönme hareketi sonucu ..... oluşmaktadır.

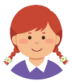
Yer kabuğu .....lardan oluşmaktadır.

1. Yukarıdaki öğrencilerin verdiği bilgilere göre noktalı yerlere sırasıyla hangileri gelmelidir?

A) kayaç - dönme - gece/gündüz - toprak
B) maden - gece/gündüz - fosil - kayaç
C) fosil - dolanma - gece/gündüz - kayaç
D) fosil - dönme - mevsimler - kayaç

2. Fosil yakıtlar denilince hangileri aklımıza gelir?

A) Demir, bakır, çinko
B) Civa, bakır, krom
C) Bor, mermer, linyit
D) Kömür, petrol, doğal gaz

Bazı besinler ve özellikleri aşağıda verilmiştir.
I. Protein bakımından zengin bir besindir ama hayvansal değildir.
II. Vücudumuzda düzenleyici olarak görev yapar, hayvansal değildir.
III. Vücudumuza enerji sağlarlar ve hayvansal besin grubundadır.
IV. Enerji ihtiyacımız karşılanmadığı zamanlarda devreye girer, hayvansal bir besindir.

3. Numaralandırılmış şekilde verilen bilgilere karşılık gelen besinler hangi seçenekte doğru verilmiştir?

A) bal - sebze - patates – zeytin
B) bulgur - elma - balık - ceviz
C) fındık - meyve - bal – tereyağı
D) meyve - balık - bal – ceviz

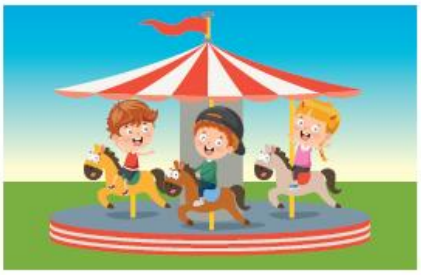

4. Çocuk bahçesinde atlı karıncaya binen çocuklar hangi hareketi yaparlar?

A) Dönme hareketi
B) Sallanma hareketi
C) Yön değiştirme
D) Yavaşlama

5. Aşağıdakilerden hangisinde kuvvetin cisimler üzerindeki etkisi farklı olur?

A) 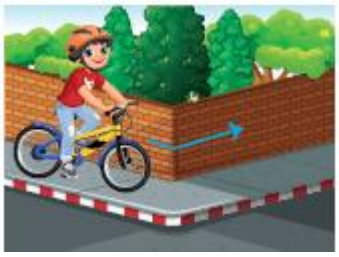

B) 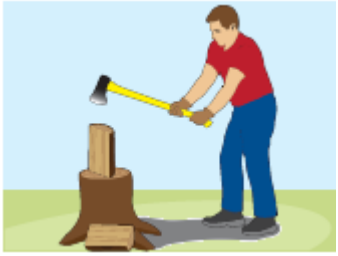

C) 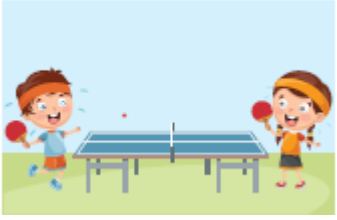

D) 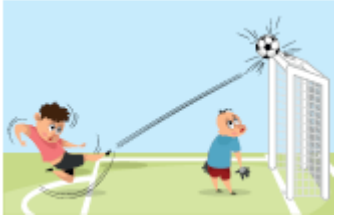

I. Yağın sıcakta erimesi
II. Vazonun kırılması
III. Market arabasının hareketi
IV. Pinpon masasındaki topun hareketi

6. Yukarıdakilerden hangisi kuvvetin cisimler üzerindeki etkilerinden biri olamaz?

A) I B) II C) III D) IV

Tahta	Vida	Kağıt	Çivi
Demir Çubuk	Poşet	Toplu İğne	Su

7. Yukarıdaki tablodan mıknatıs tarafından çekilenler boyanırsa tablonun boyalı şekli nasıl olur?

A) 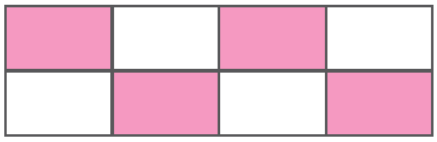

B) 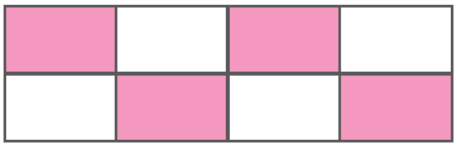

C) 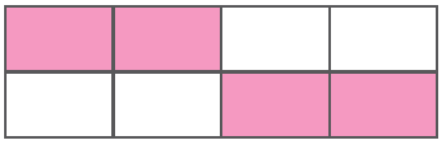

D) 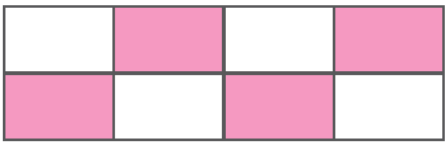

I. Mıknatısların iki zıt kutbu vardır.
II. Değişik şekilde olabilirler.
III. Cisimlere temassız bir kuvvet uygularlar.

8. Mıknatısla ilgili verilenlerden hangileri doğrudur?

A) Yalnız I B) I – II C) I - II D) I - II - III

9. Aşağıda verilenlerden hangileri maddenin ölçülebilir bir özelliğidir?

A) Suda yüzme - suda batma
B) Mıknatıs tarafından çekilme
C) Kütle ve hacmi
D) Renk ve koku

I. Su - zeytinyağı - süt
II. Taş - toprak - odun
III. Hava - sis - su buharı
IV. Tahta parçası - plastik top
Yukarıda verilen maddeler belirli bir özelliğe göre verilmiştir.

10. Bu özellikler aşağıdakilerden hangileri olabilir?

A) I. Sıvı madde
II. Katı madde
III. Gaz madde
IV. Suda batan madde

B) I. Sıvı madde
II. Katı madde
III. Gaz madde
IV. Mıknatısla çekilenler

C) I. Suda batanlar
II.Suda yüzenler
III. Mıknatısla çekilenler
IV. Ağır olanlar

D) I. Sıvı maddeler
II. Katı maddeler
III. Gaz maddeler
IV. Suda yüzen maddeler

Cevap D

FEN BİLİMLERİ TESTİ BİTTİ!
SOSYAL BİLGİLER TESTİNE GEÇİNİZ.

(...) Kronolojik sıralama olayların oluş tarihlerine göre yapılır.
(...) Tüm bireylerin parmak izleri aynıdır.
(...)Yeni kimlik kartlarının arka yüzünde çip (Yonga) adı verilen bölüm vardır.
(...) T.C. numaramız 11 rakamdan oluşur.

1. Yukarıdaki bilgilerden doğru olanlara (D), yanlış olanlara (Y) harfi yazdığımızda doğru sıralama nasıl olur?

A) (D), (D), (Y), (Y)
B) (D), (Y), (D), (D)
C) (Y), (Y), (D), (Y)
D) (D), (Y), (Y), (D)

Mehmet 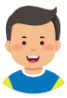 Ağlayan arkadaşımın duygularına ortak olurum.

Hatice 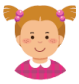 Sınavdan kötü not alan arkadaşımla dalga geçerim.

Kayra 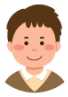 Düşüp yaralanan bir arkadaşıma yardım ederim.

Serra 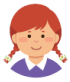 Hastalanan arkadaşıma "geçmiş olsun" derim.

2. Yukarıdaki hangi öğrencinin söylediği ifade duyarlı bir öğrencinin davranışı olamaz?

A) Serra B)Kayra C) Hatice D) Mehmet

1. → TBMM'nin açılışı
2. → Mustafa Kemal'in Samsun'a çıkışı
3. → İzmir'in Kurtuluşu
4. → Cumhuriyet'in ilanı

3. Yukarıdaki olayların tarihleri hangi seçenekte yanlış verilmiştir?

A) 1. → 23 Nisan 1920
B) 2. → 19 Mayıs 1920
C) 3. → 9 Eylül 1922
D) 4. → 29 Ekim 1923

1. Çorum → .....1.....
2. Kayseri → .....2.....
3. Amasya → .....3.....

Yukarıdaki illerin önemli ürünleri numaralı yerlere yazılacaktır.

4. Buna göre, 1, 2 ve 3. ile belirten yerlere hangi seçenekte verilen ürünler yazılmalıdır?

	1	2	3
A)	Leblebi	Mantı	Elma
B)	Kayısı	Karpuz	Portakal
C)	Mantı	Leblebi	Kayısı
D)	Kayısı	Elma	Üzüm

Aşağıda Milli Mücadele kahramanları ve mücadele ettikleri iller eşleştirilmiştir.

5. Verilen eşleştirmelerden hangisi yanlıştır?

A) 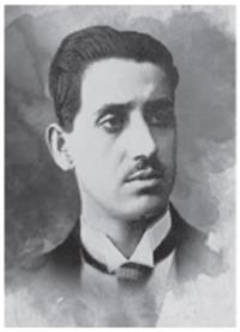 ⇒ İzmir
Hasan Tahsin

B) 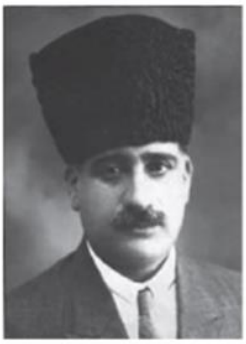 ⇒ Urfa
Ali Saip Bey

C) 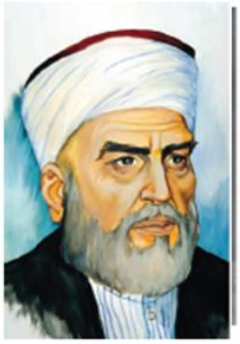 ⇒ Maraş
Sütçü İmam

D) 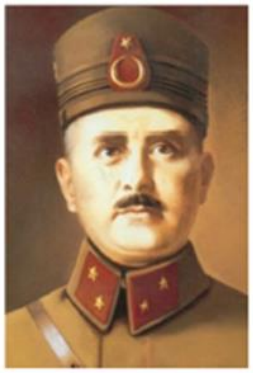 ⇒ Antep
Kazım Karabekir

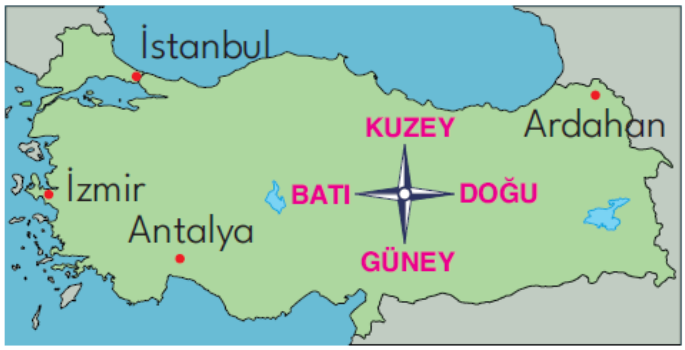

( ) İstanbul yurdumuzun kuzeybatısındadır.
( ) Antalya güneyde bulunan bir ilimizdir.
( ) En batıdaki ilimiz Aydın'dır.
( ) Yurdumuzun kuzeydoğusunda Ardahan yer almaktadır.

6. Yukarıdaki harita ve yönergelere göre doğru ve yanlış sıralaması nasıl olur?

A) D-D-Y-D B) Y-D-Y-D C) D-D-Y-Y D) Y-Y-D-D

İnsanlar hayatını kolaylaştırmak ve daha iyi koşullarda yaşamak için beşeri unsurları inşa ederken doğal unsurlara da zarar vermektedirler.

7. Buna göre aşağıdakilerden hangisi doğaya zarar vermeyen beşeri unsurdur?

A) Fabrika atıklarının dereye akıtılması
B) Barınmak için boş arazilere ev yapılması
C) Taşıtların egzozundan çıkan gaz
D) Yol yapmak için ağaçların kesilmesi

8. Aşağıdakilerden hangisi doğal afet değildir?

A) 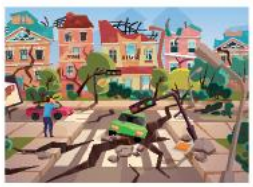
B) 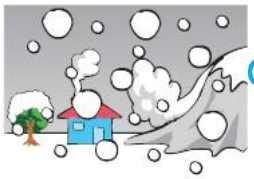
C) 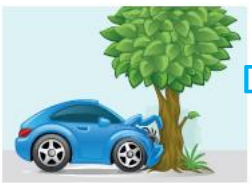
D) 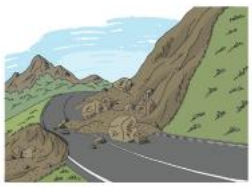

Teknolojik gelişmeler birçok yararları yanında bazı sorunlara da yol açmıştır.

9. Aşağıdakilerden hangisi bu sorunlardan biri değildir?

A) Çevre kirliliğinin artması

B) Sağlımıza zarar vermesi

C) Bazı bitki ve hayvan türlerinin yok olması

D) Bilgiye daha hızlı ulaşılması

10. Aşağıda verilen kuruluşlardan hangisinin faaliyet alanı doğal afetler ile ilgilidir?

A) Darüşşafaka 1863 EĞİTİM KURUMLARI

B) TEV TÜRK EĞİTİM VAKFI 1967

C) AKUT ARAMA KURTARMA DERNEĞİ

D) YEŞİLAY

İNGİLİZCE TESTİ

1.

It is half past eleven.

A) 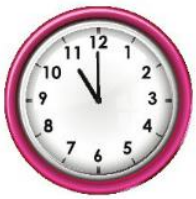

B) 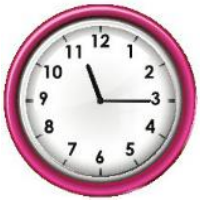

C) 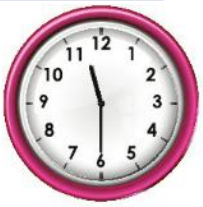

D) 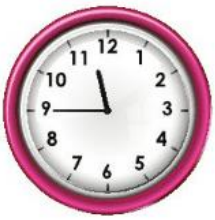

2.

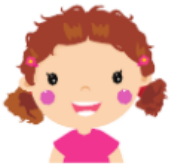

Aşağıdaki cümlede boş bırakılan yere hangi seçenek gelmelidir?

I ..... my breakfast at seven in the morning

A) eats B) has C) do D) have

3.

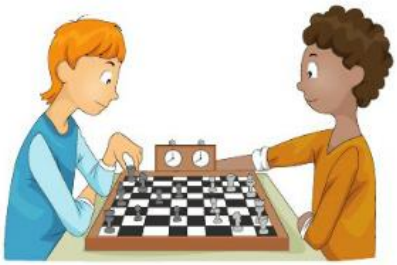

Aşağıdaki resimde anlatılan olay hangi seçenekte verilmiştir?

A) chess B) video games C) tennis D) soccer

4.

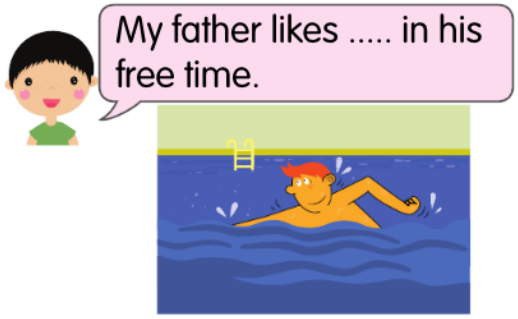

Aşağıdaki cümlede boş bırakılan yere gelmesi gereken seçenek hangisidir?

A) walking B) swimming C) running D) sleeping

5.

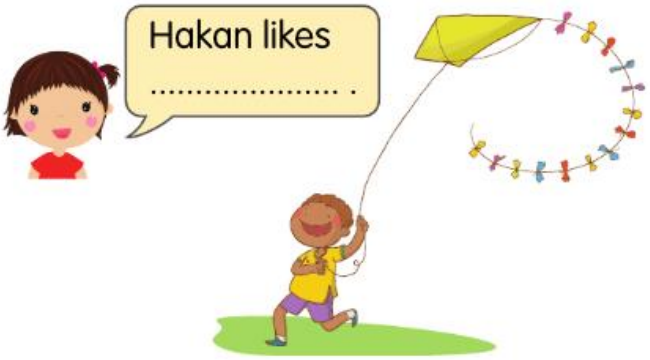

Aşağıdaki cümlede boş bırakılan yere gelmesi gereken seçenek hangisidir?

A) singing B) swimming C) drawing D) flying a kite

TEST BİTTİ. CEVAPLARINIZI KONTROL EDİNİZ.